Час и минута. учимся определять время по часам

(математика, 2класс)

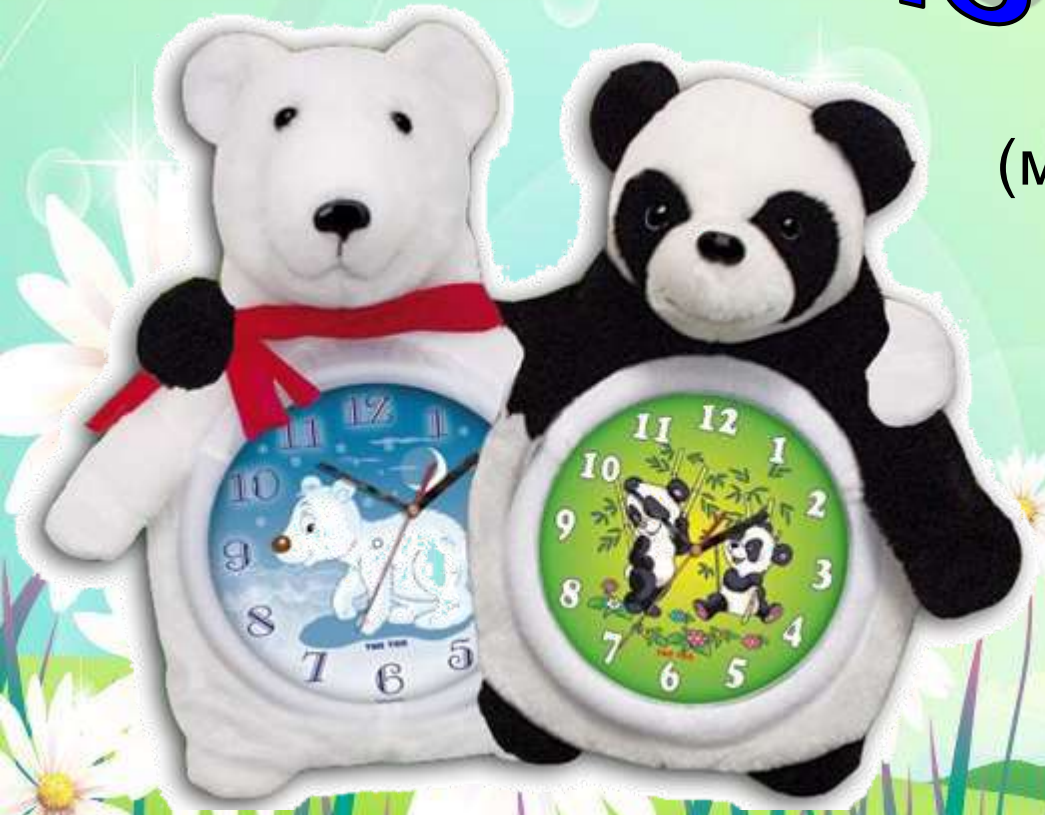

Тихо тикают часы.
Стрелки – длинные усы.
Час за часом каждый день
Им ходить совсем не лень.

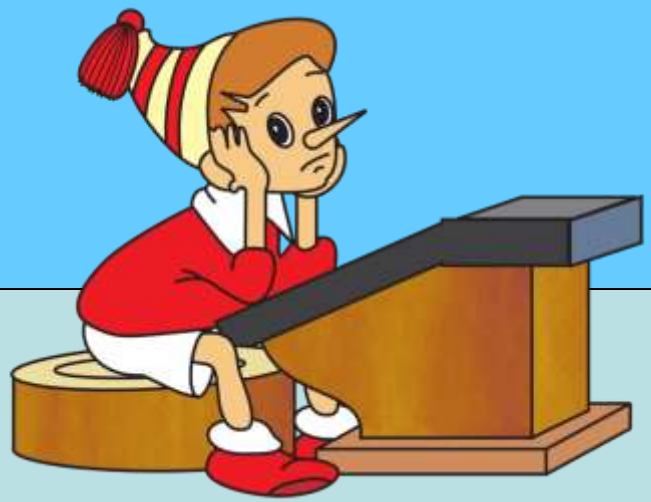

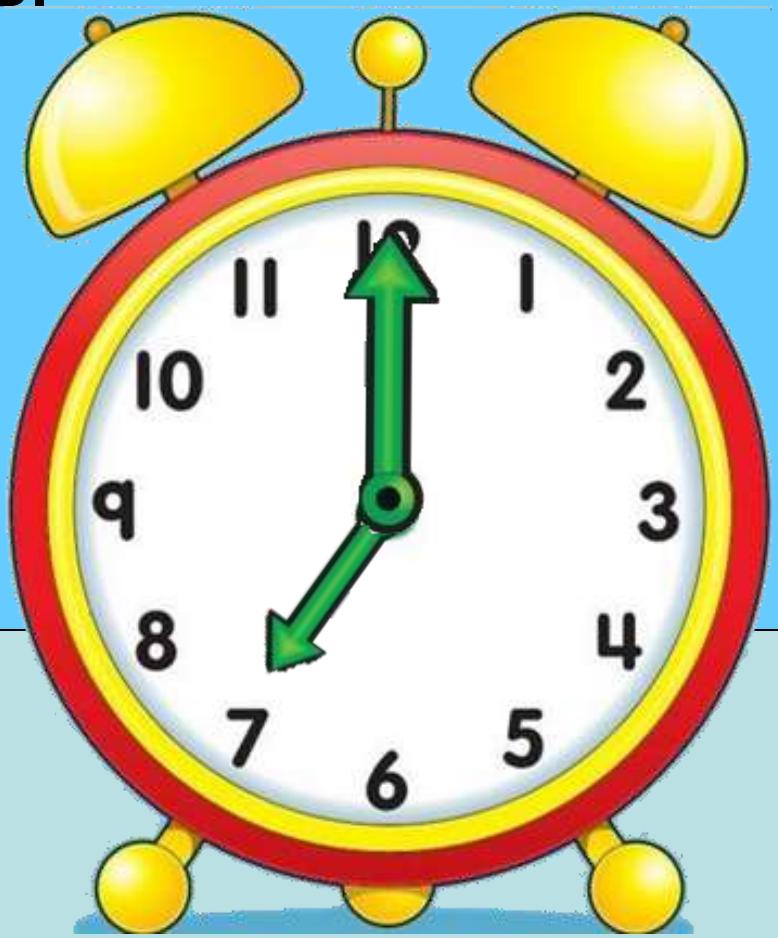

Круглощёкий циферблат
Подсказать нам время рад.
Цифры – как веснушки.
Шляпка на макушке.

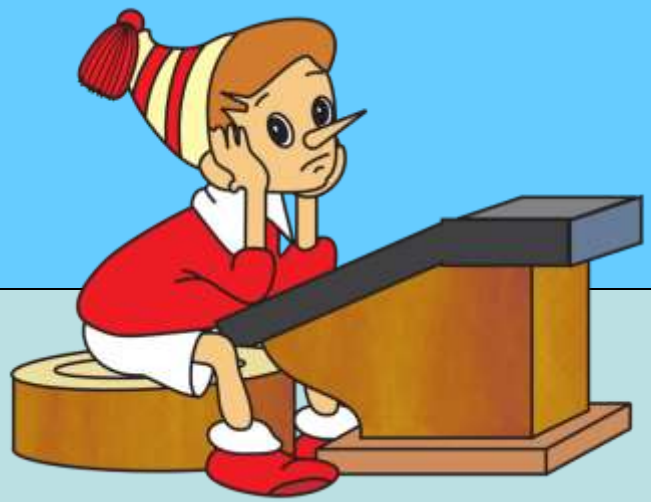

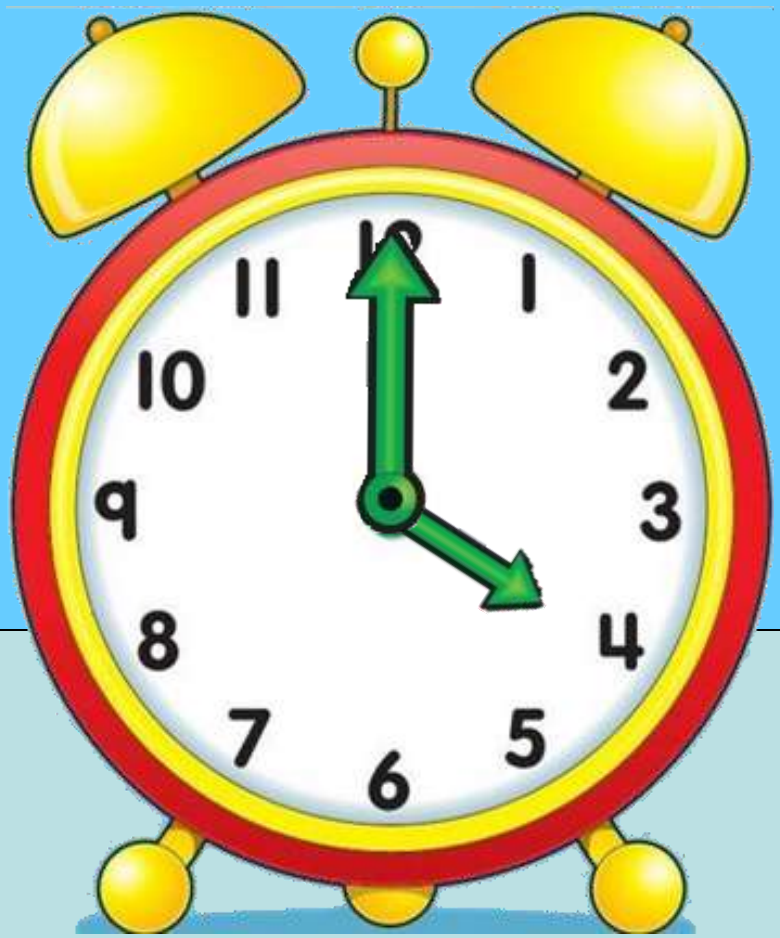

Эта шляпка в нужный час
Зазвенев, разбудит нас.
Тик-так, тик-так!
Без часов нельзя никак!

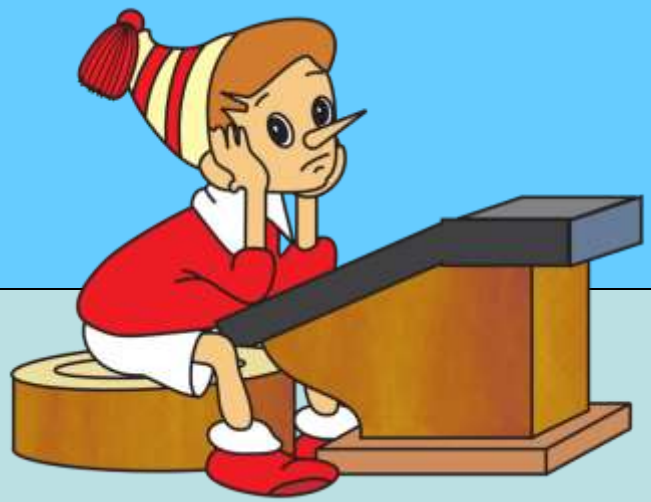

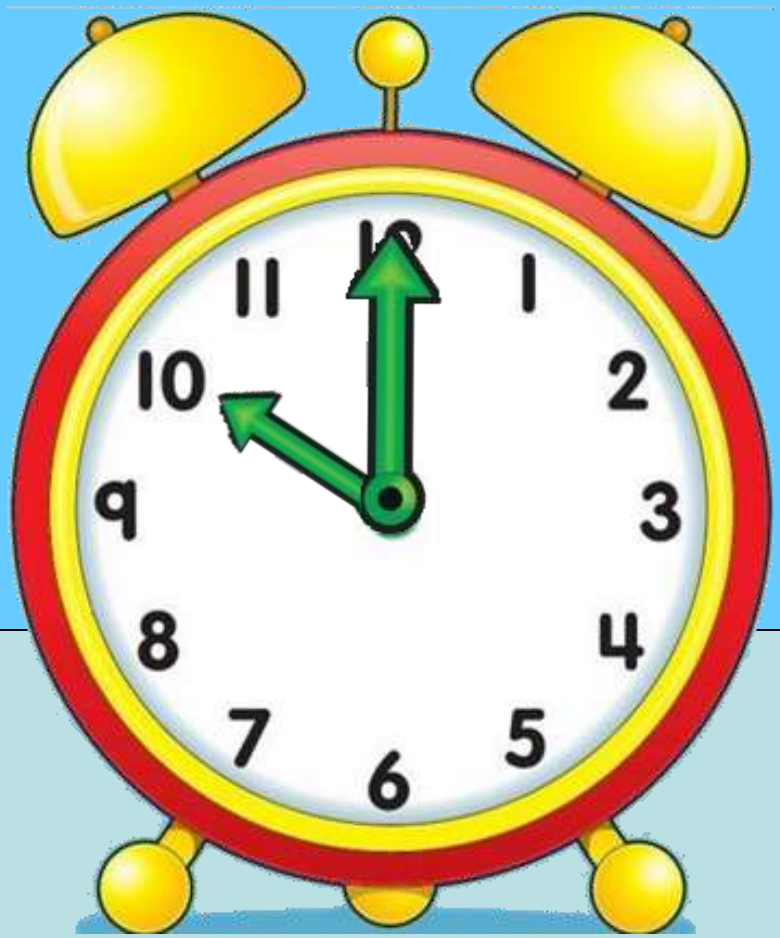

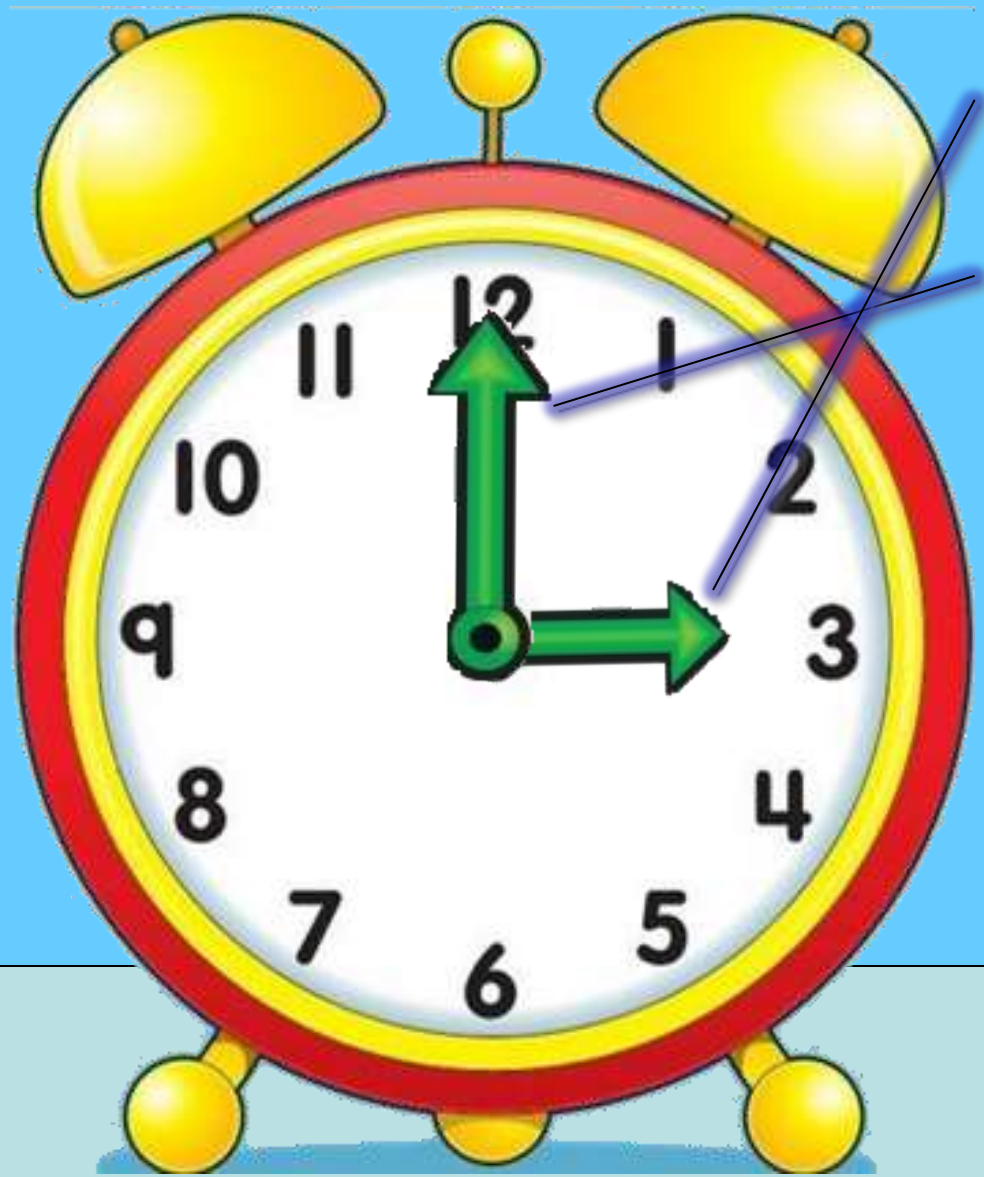

Часовая стрелка

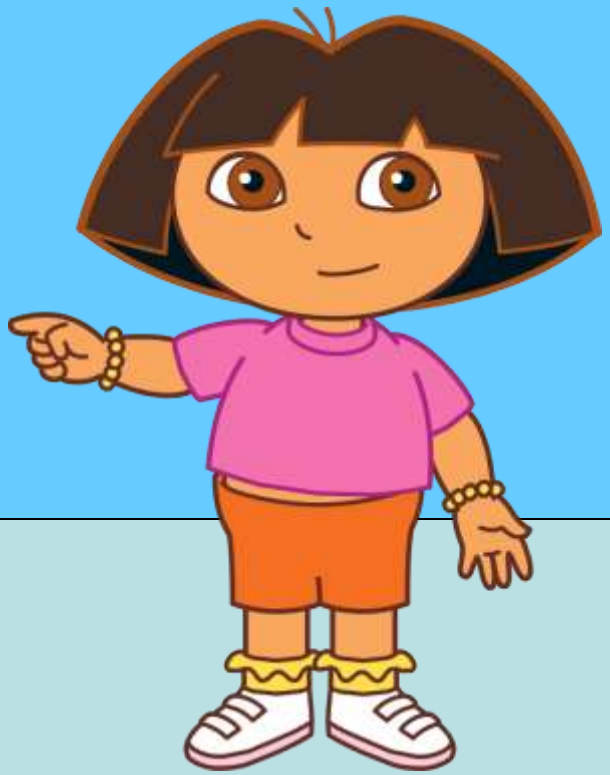

Минутная стрелка

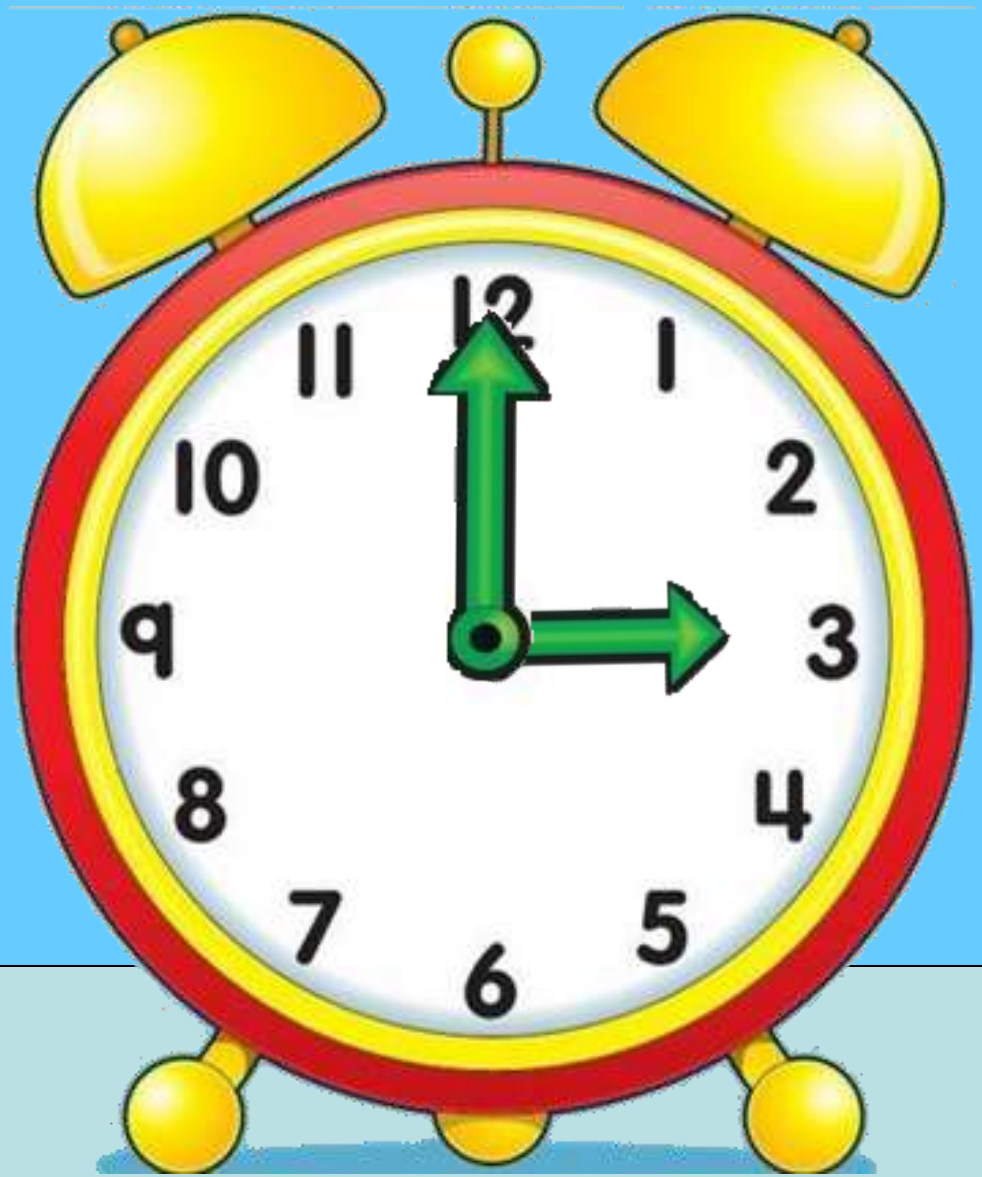

Минутная стрелка делает полный оборот

за 60 минут

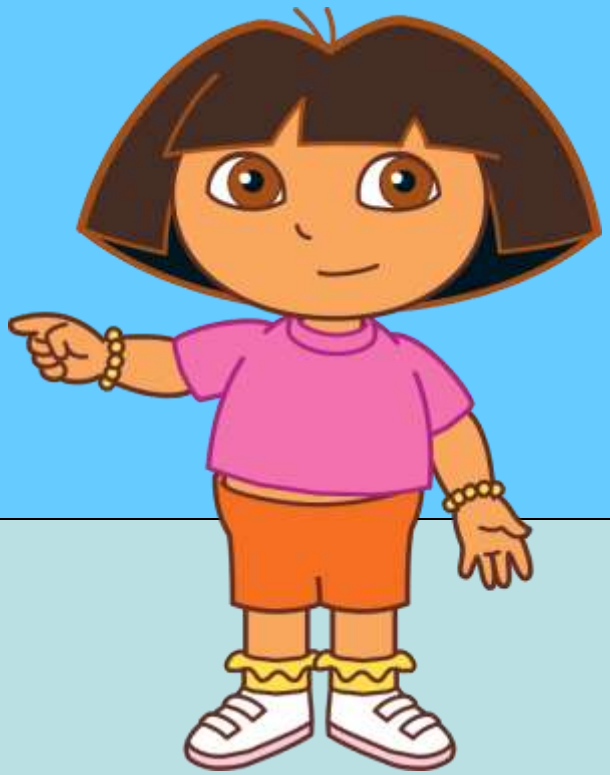

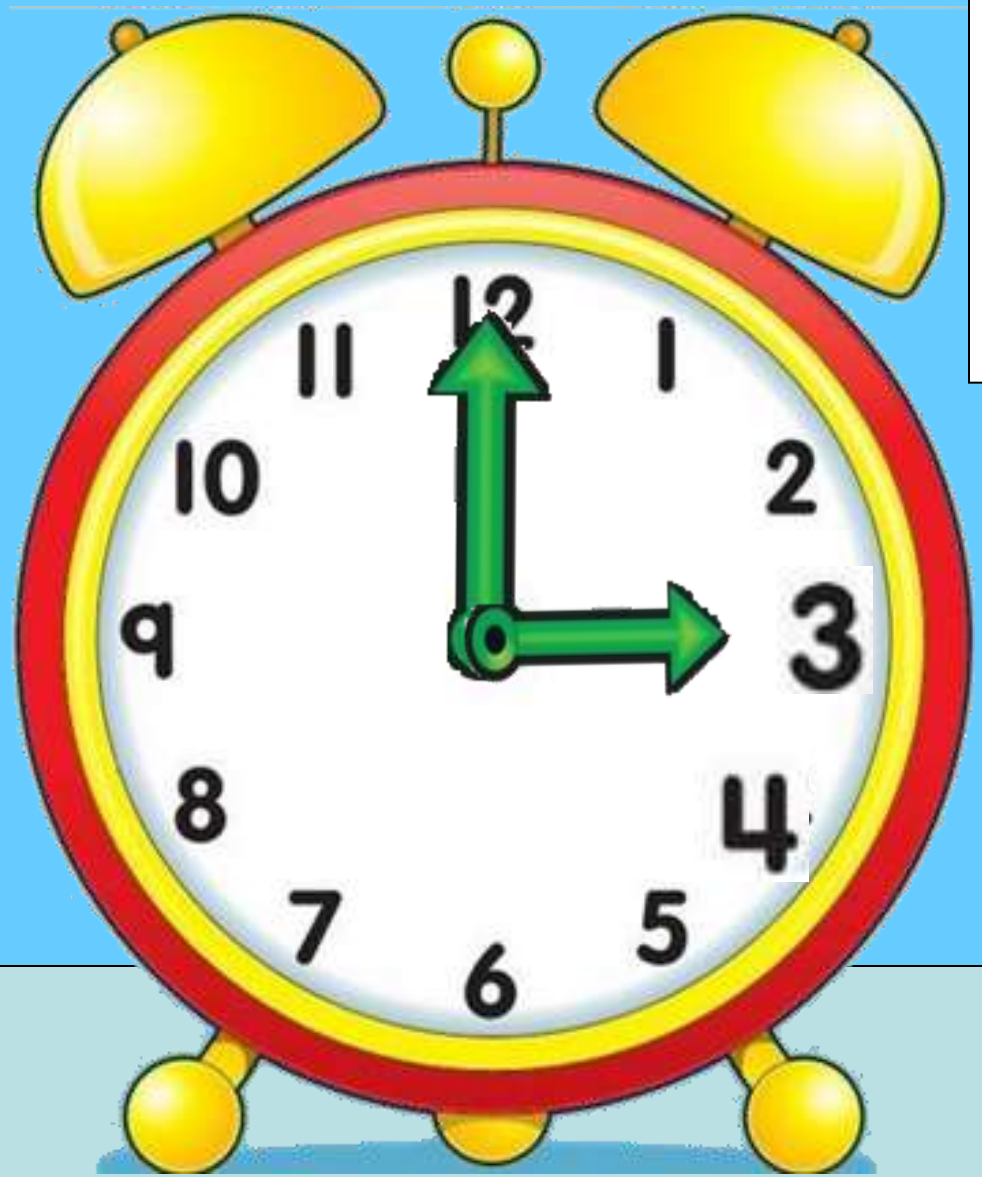

Часовая стрелка за 60 минут проходит расстояние от одной цифры до другой.

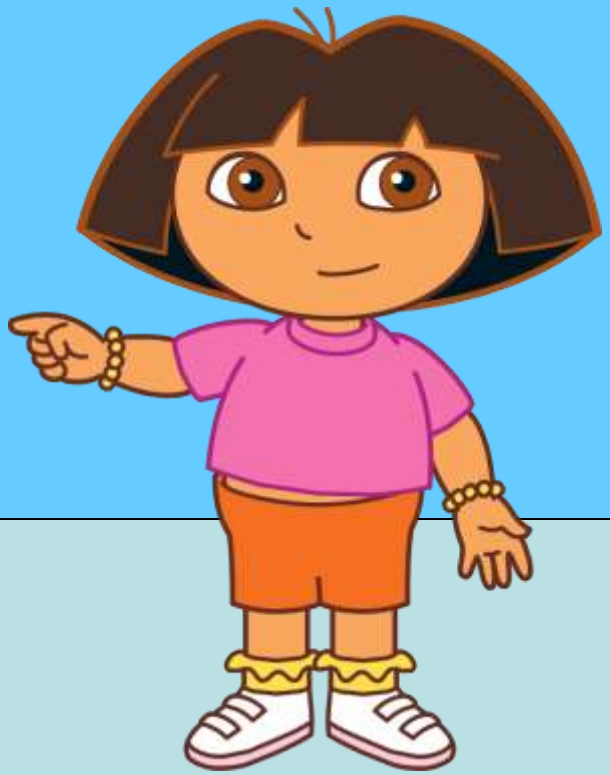

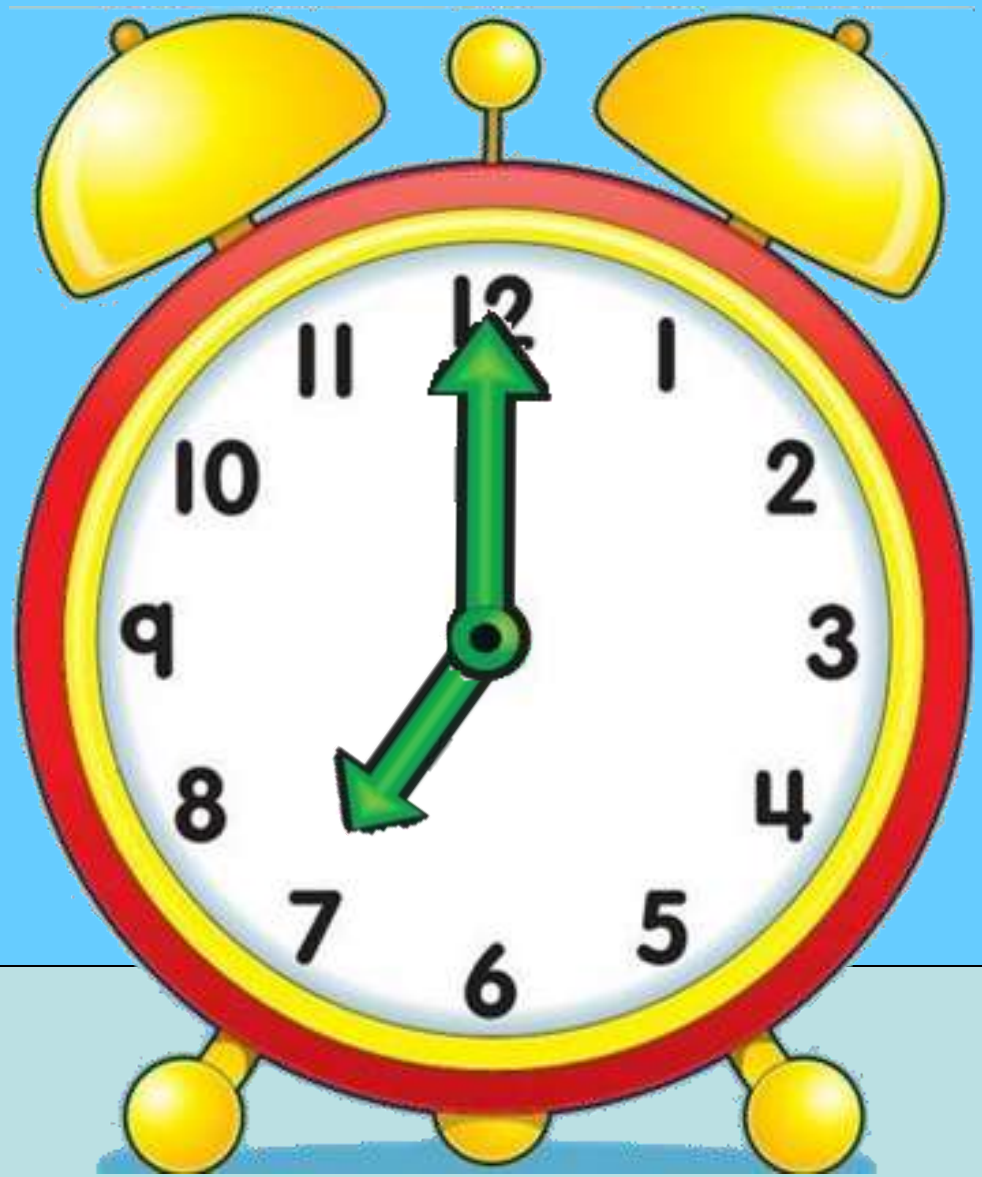

1 час = 60 мин

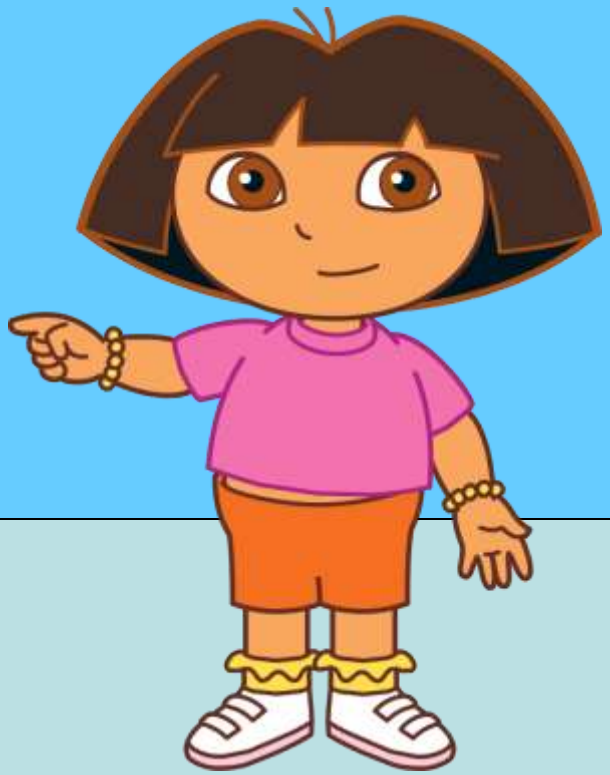

Определи время по часам.

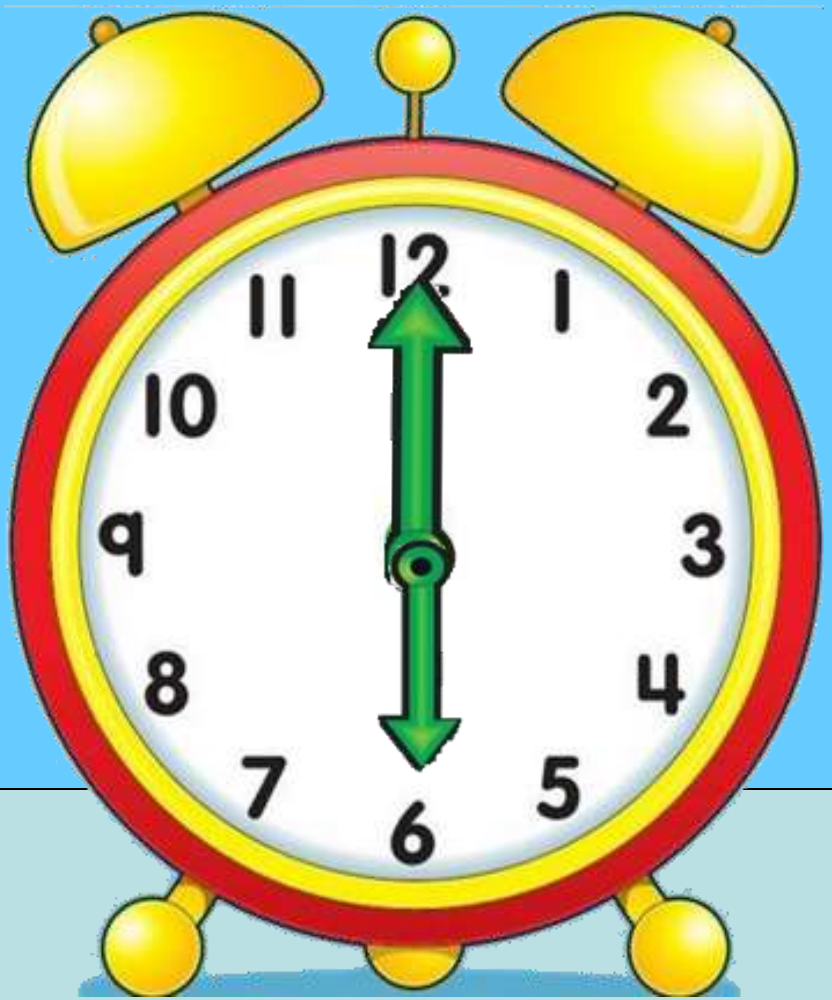

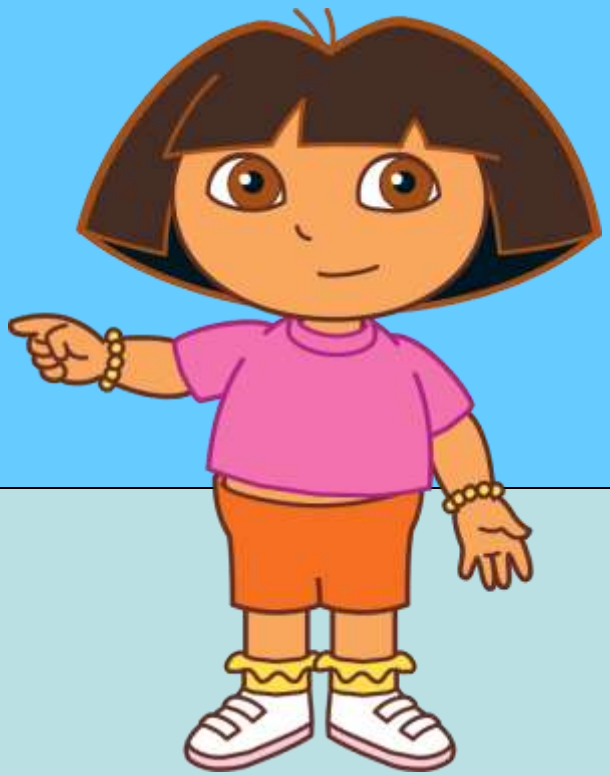

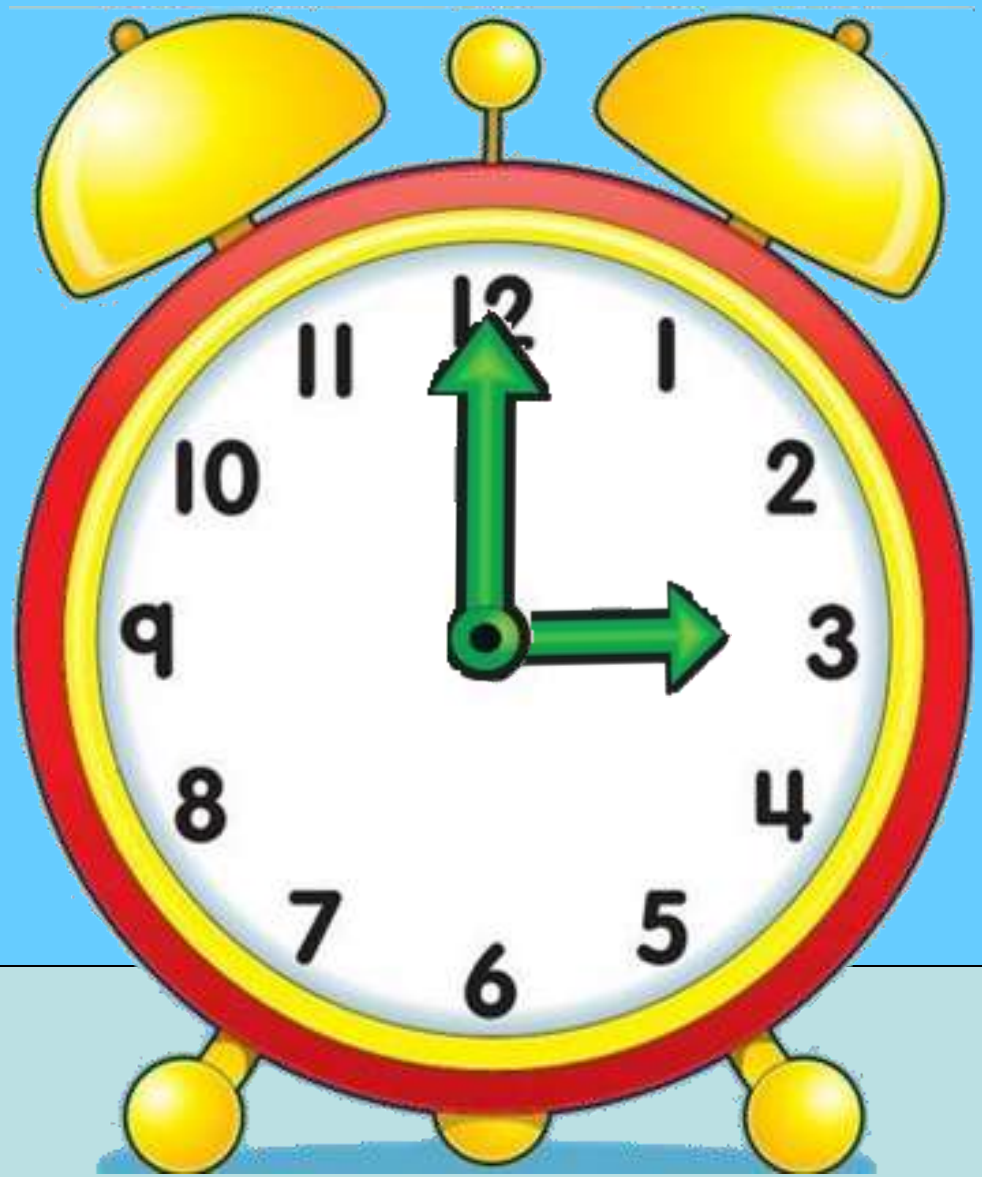

Минутная стрелка от цифры до цифры проходит за 5 минут

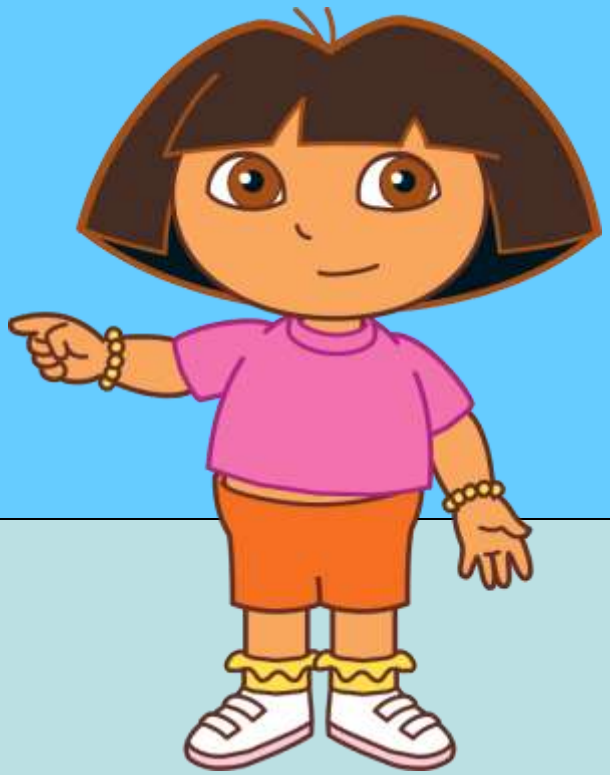

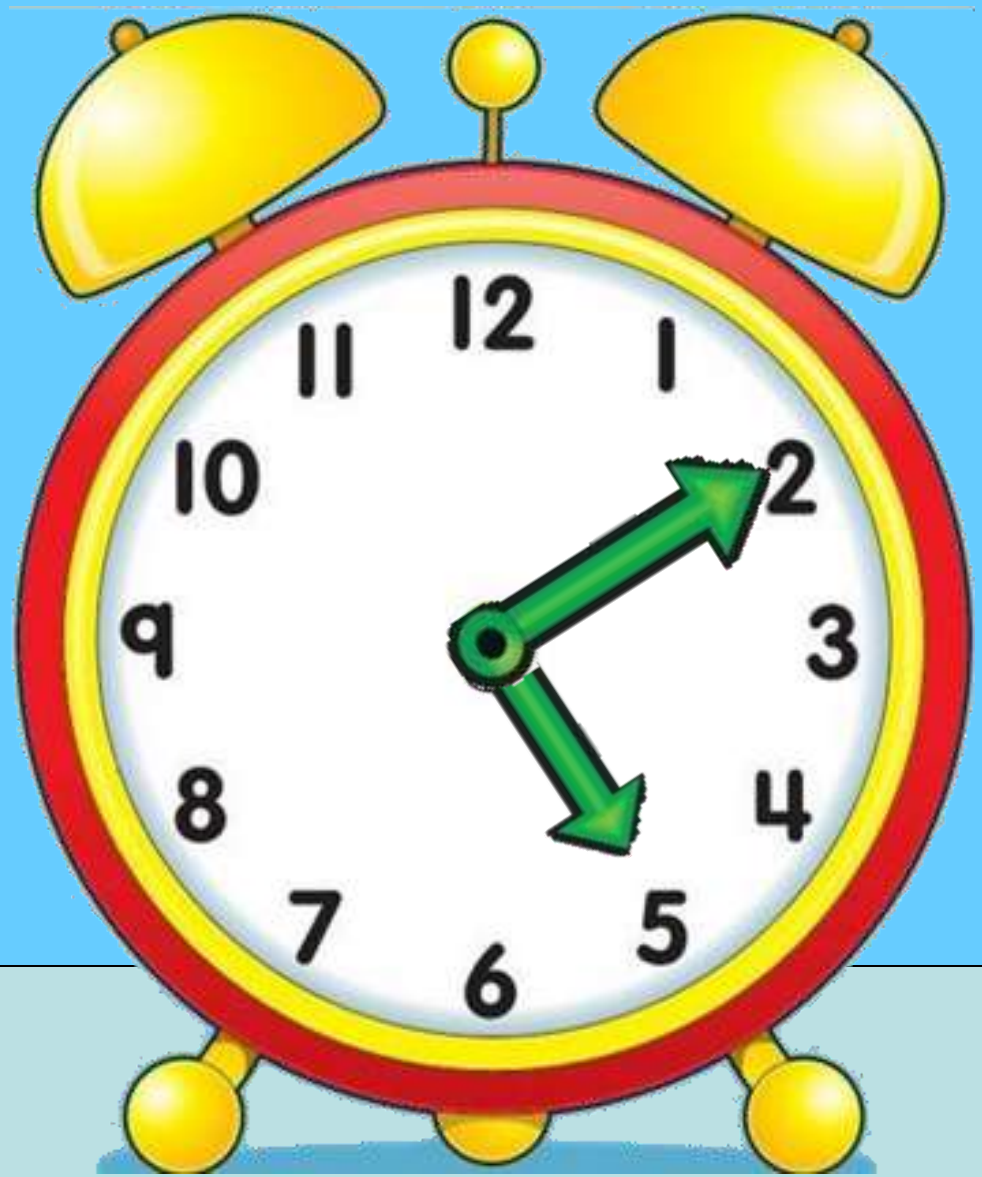

Два раза по 5 минут

= 10 минут

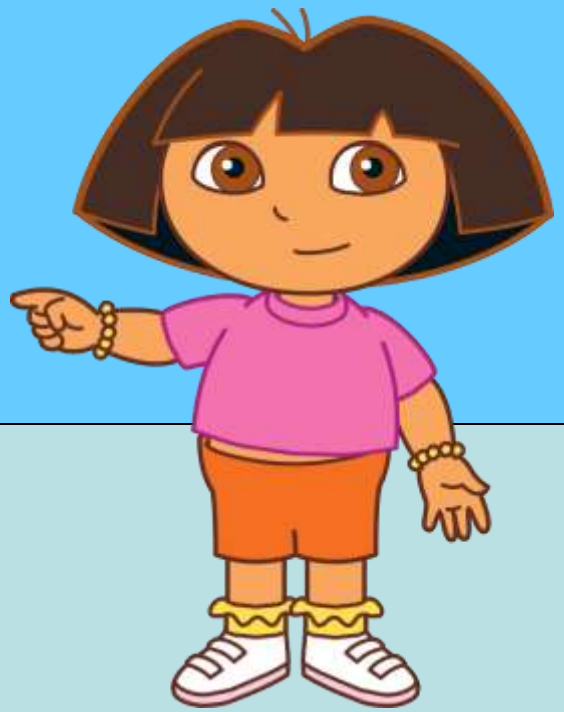

Говорят:

10 минут шестого

Определи время по часам.

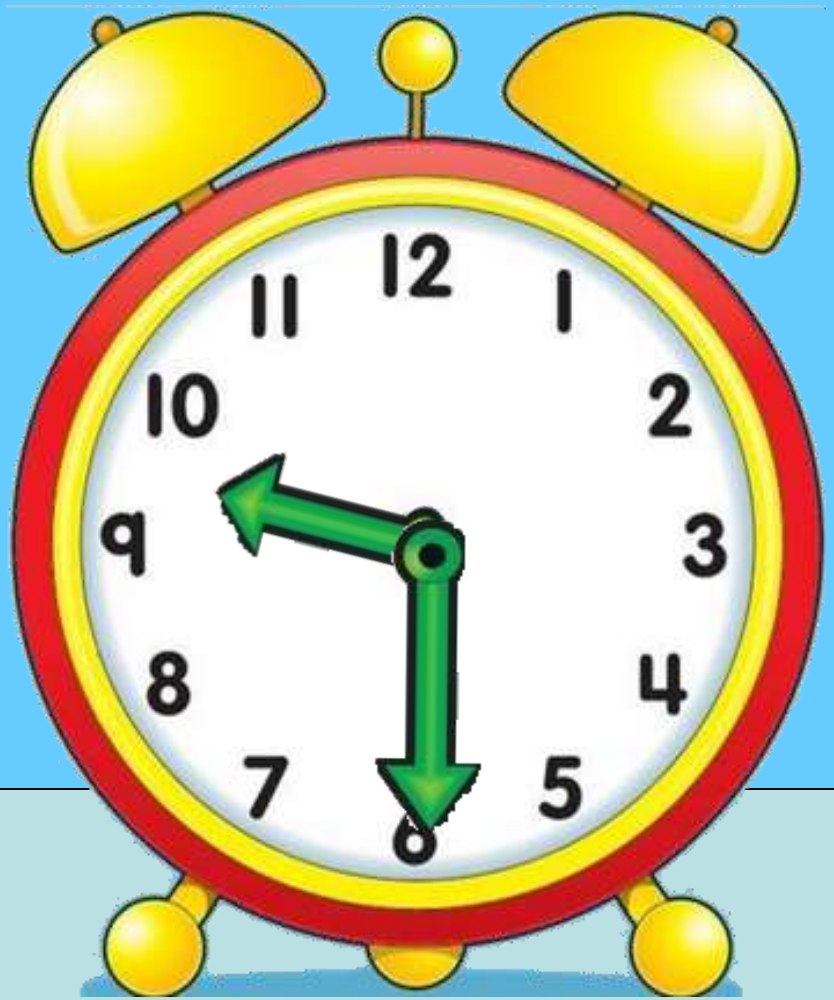

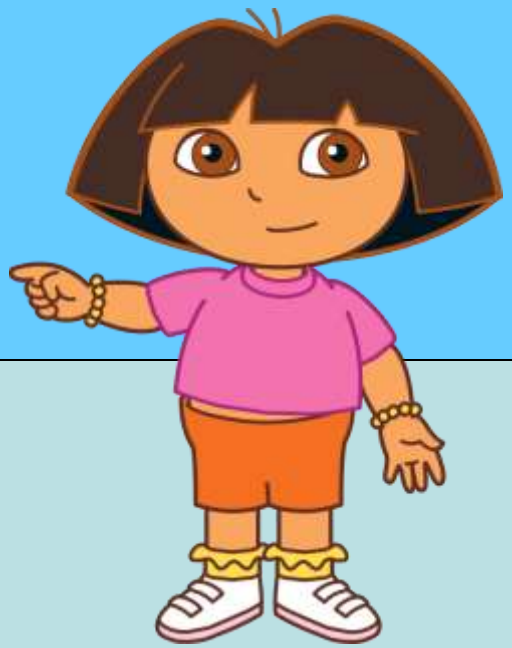

30 минут -
не говорят.
Говорят: половина

Определи время по часам.

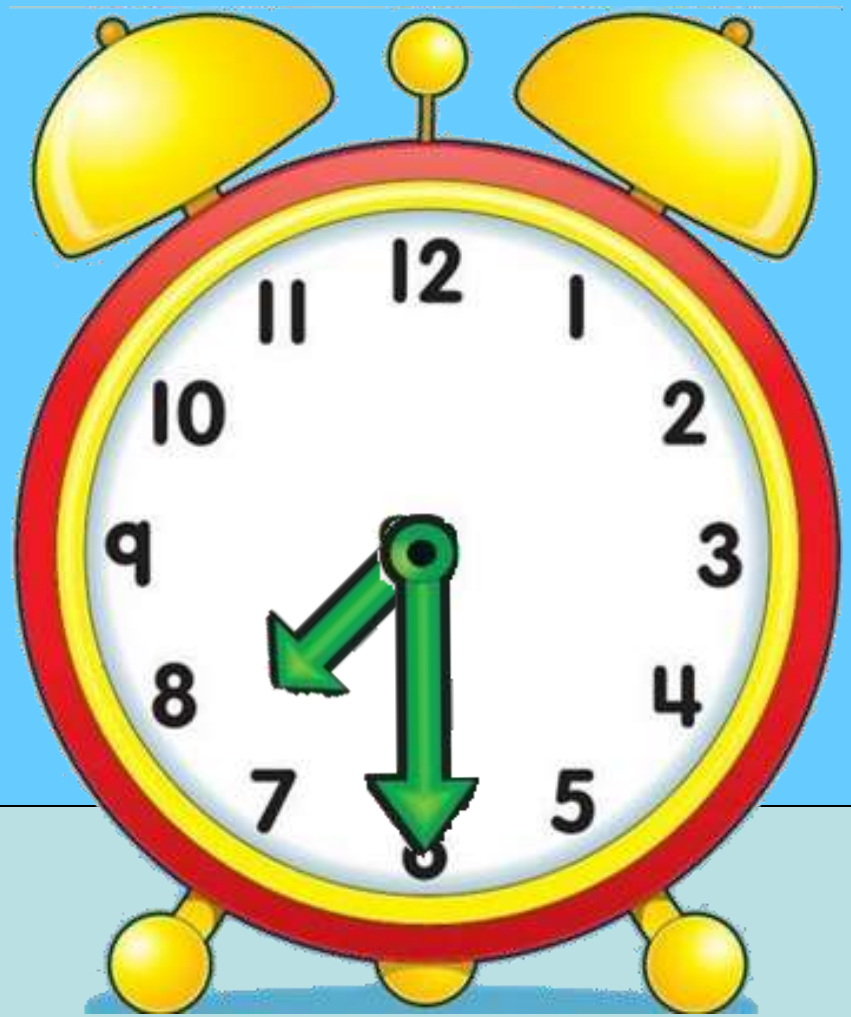

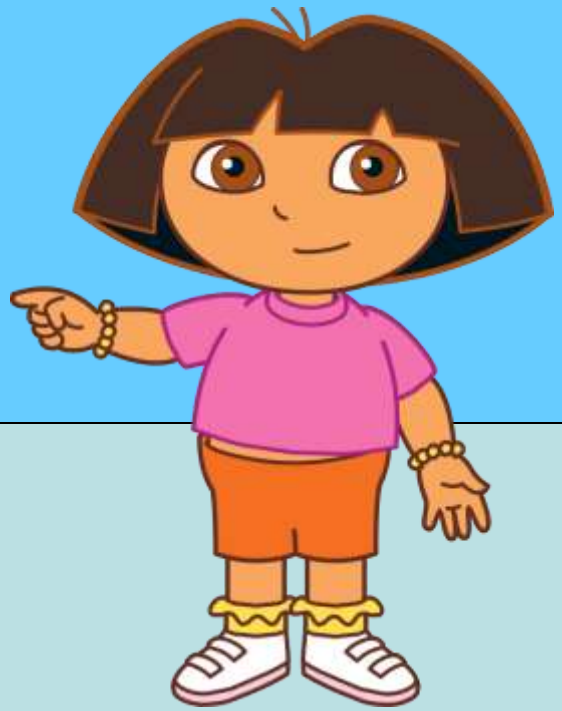

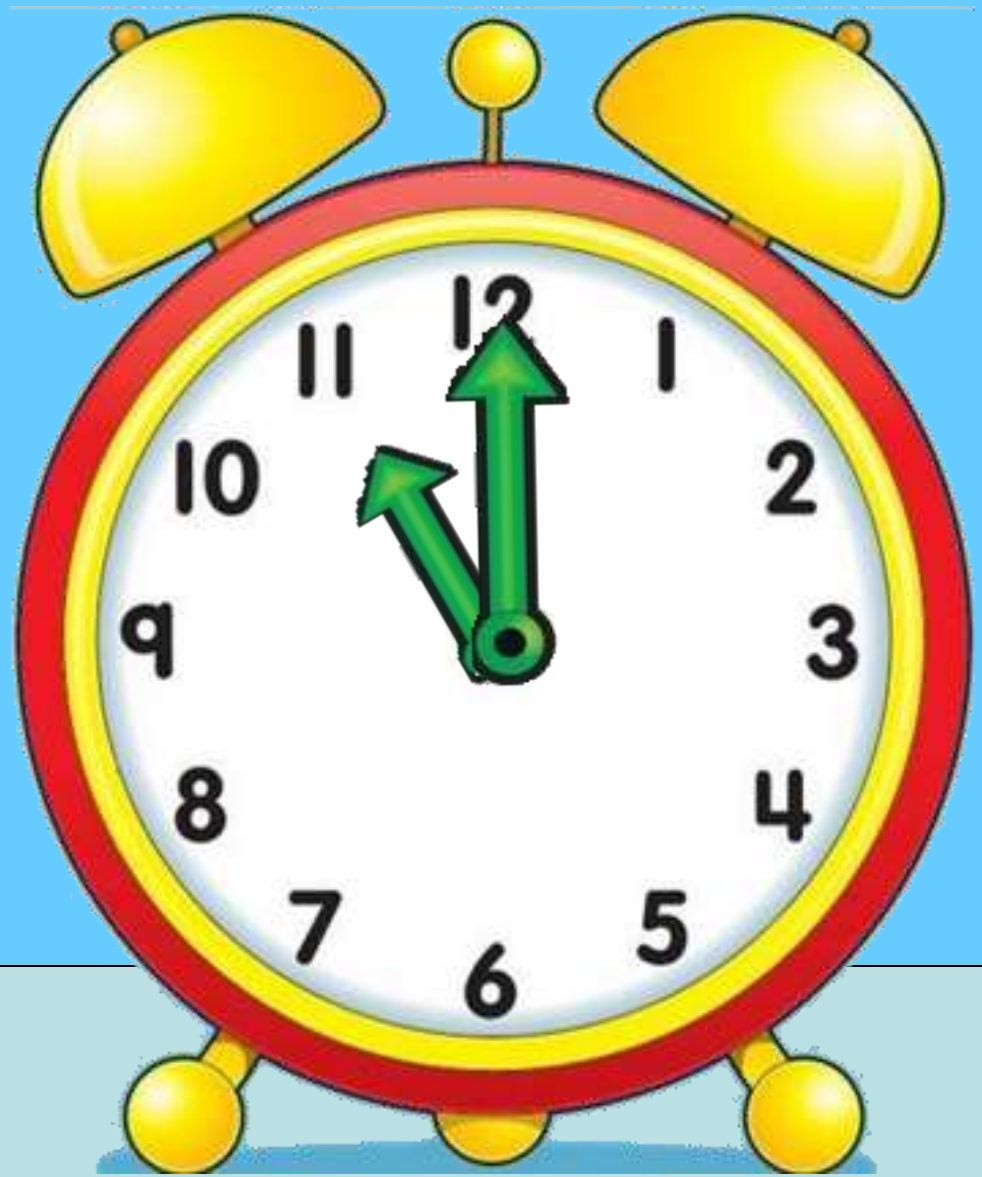

Если минутная стрелка пересекла получасовую отметку, время называют двумя способами.

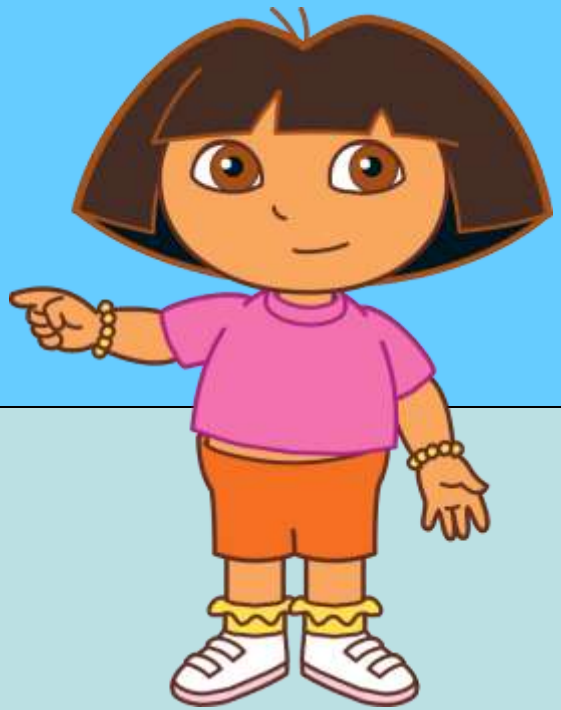

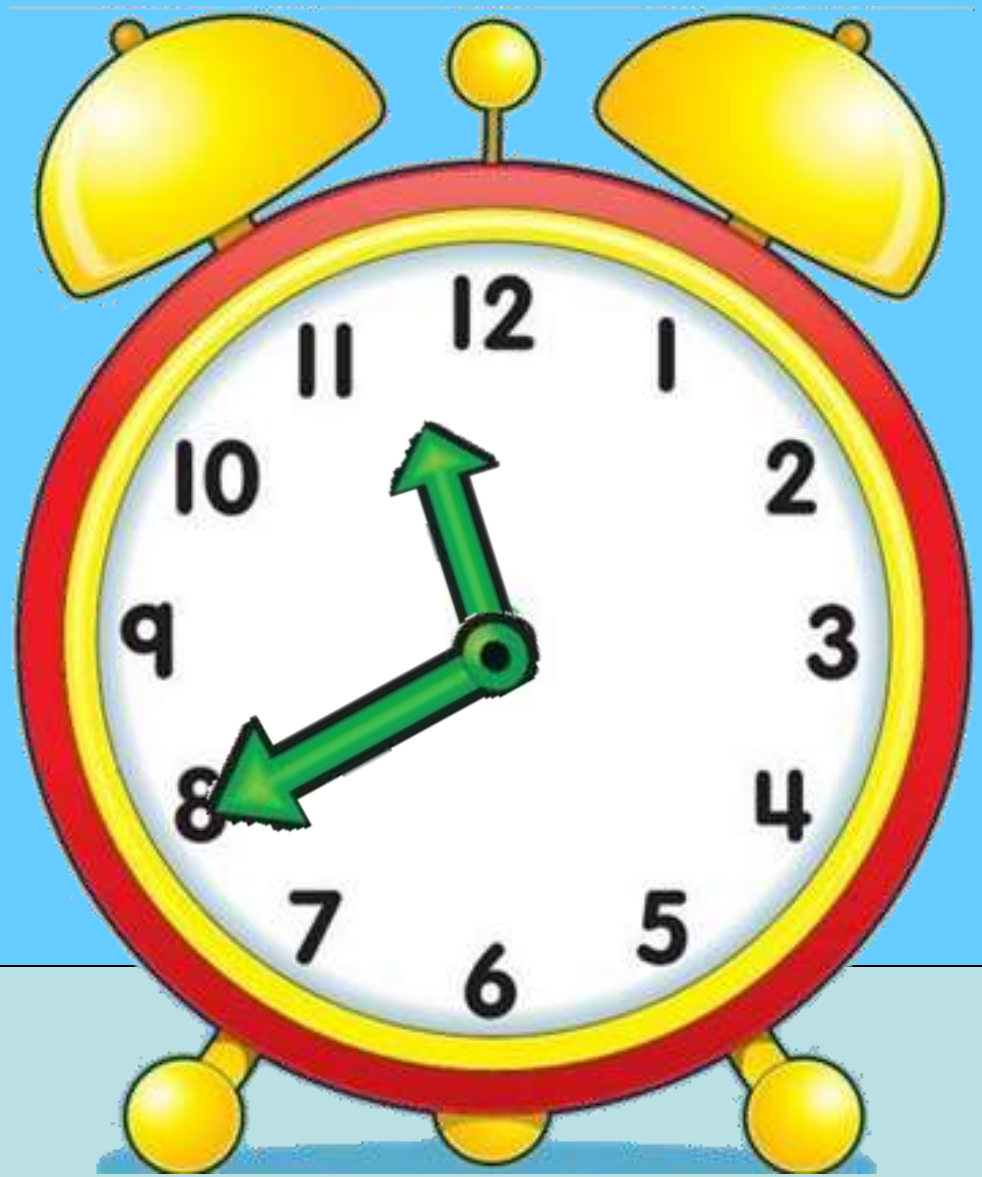

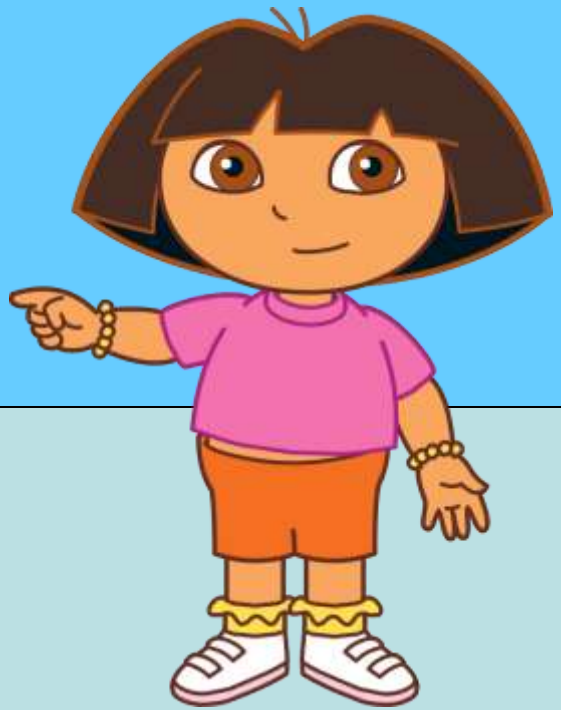

11 часов 40 минут

или

без двадцати двенадцать

21.04.

Определи время по часам.

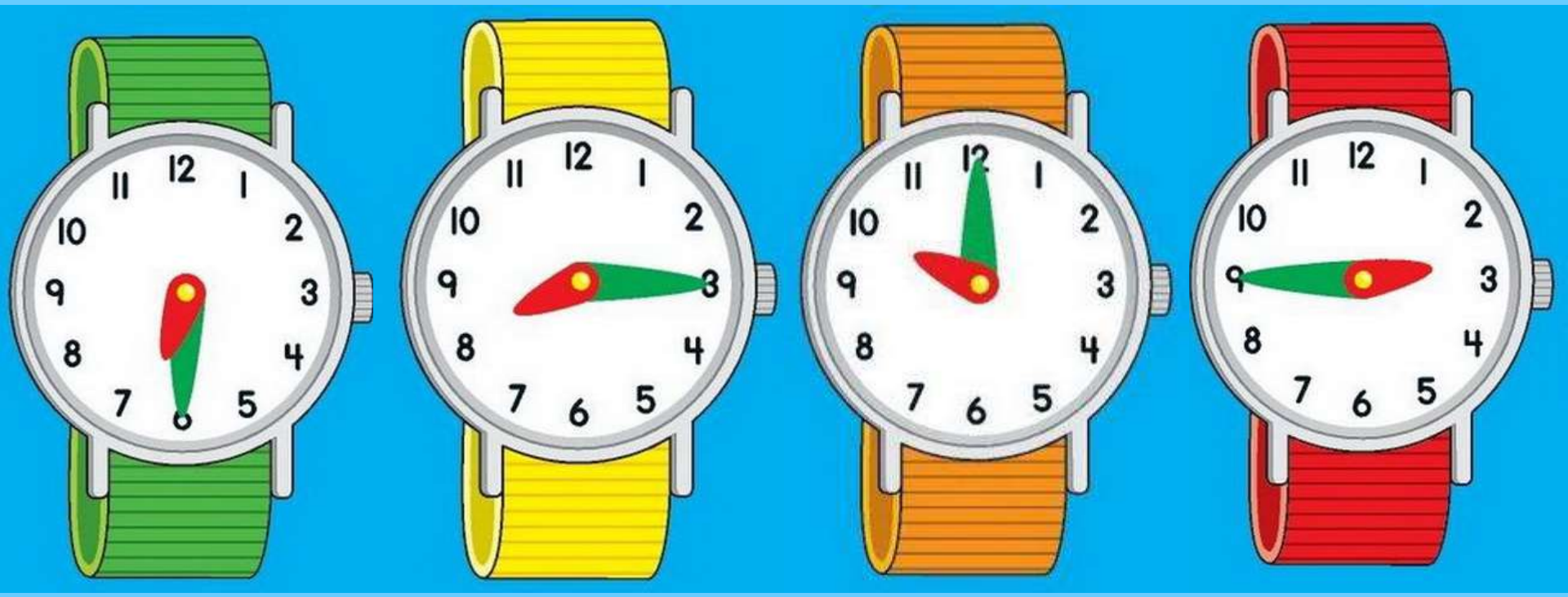

Запиши в тетрадь

Образец:

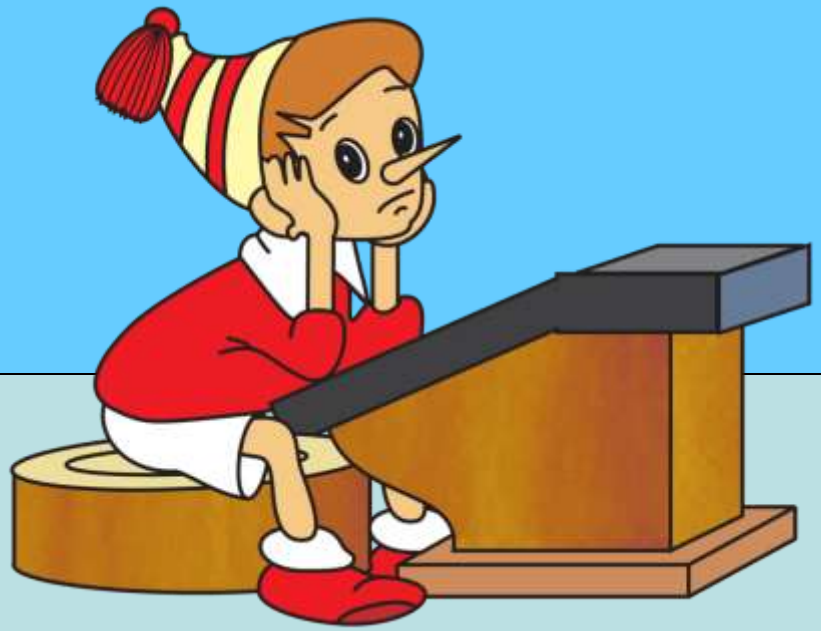

зеленые часы: 6.30 – половина седьмого

МОЛОДЕЦ!

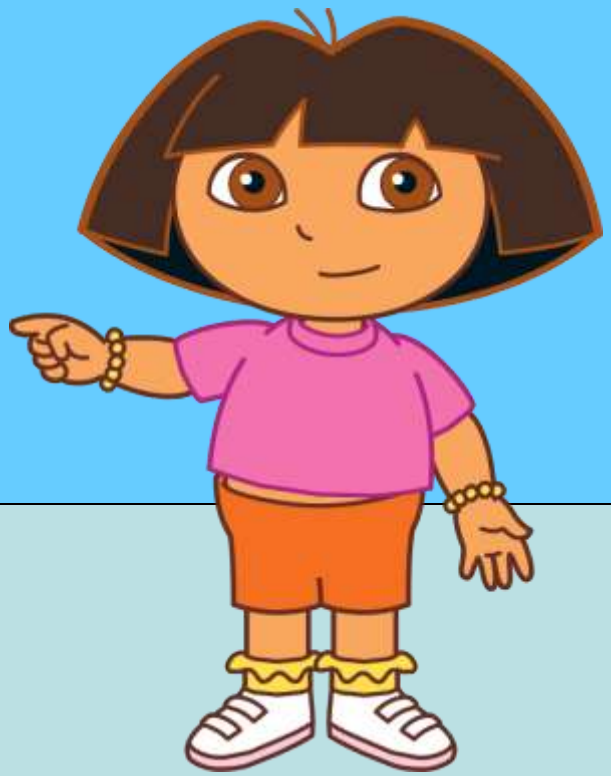

Ресурсы Интернета

http://www.webbaby.ru/calendar2.htm - стих Ирины Гуриной «Забавные часы»

http://www.коллаж.net/photoscard/insert344.html - изображение Буратино